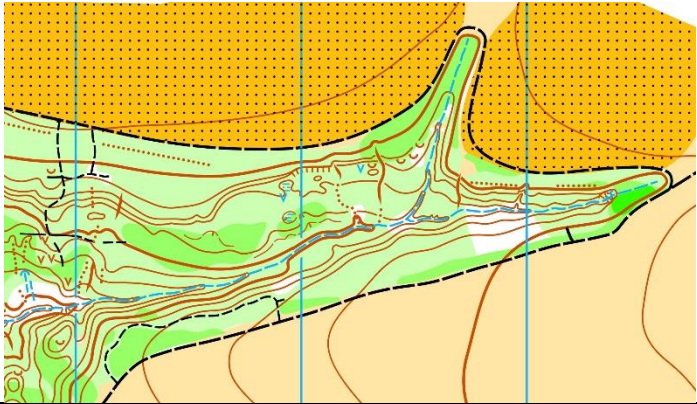


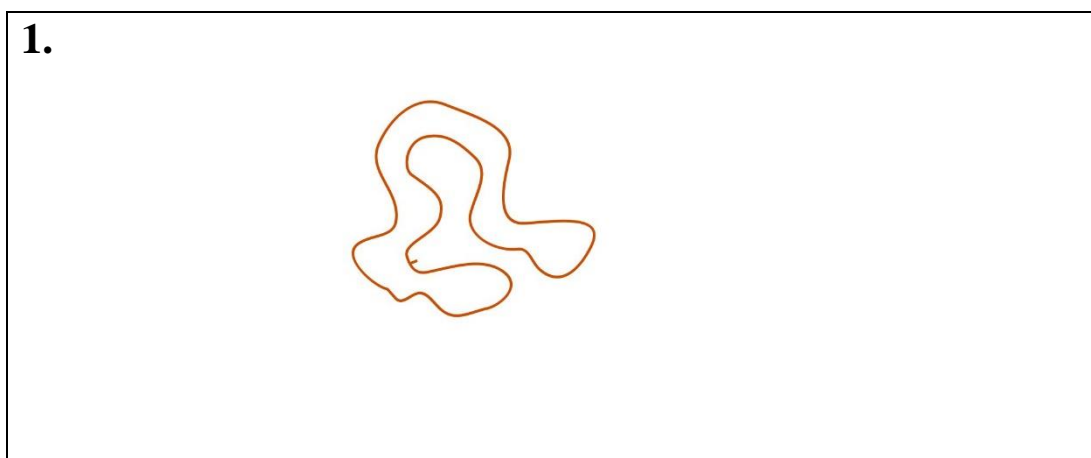


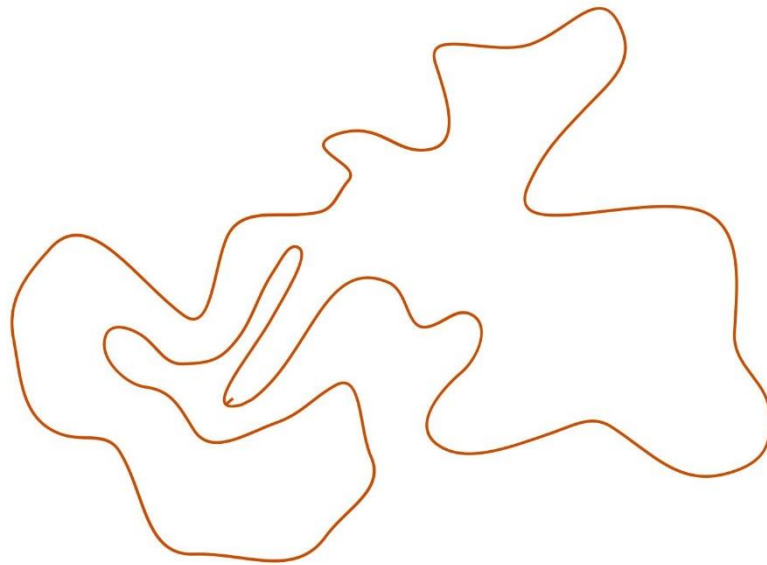
1. Вкажіть відповідність між зображенням і назвою:

<p>1. Лощина</p>	<p>А</p> 
<p>2. Балка</p>	<p>Б</p> 
<p>3. Яр</p>	<p>В</p> 


2. Підпишіть дані форми рельєфу (пагорб чи яма):



2.



3.

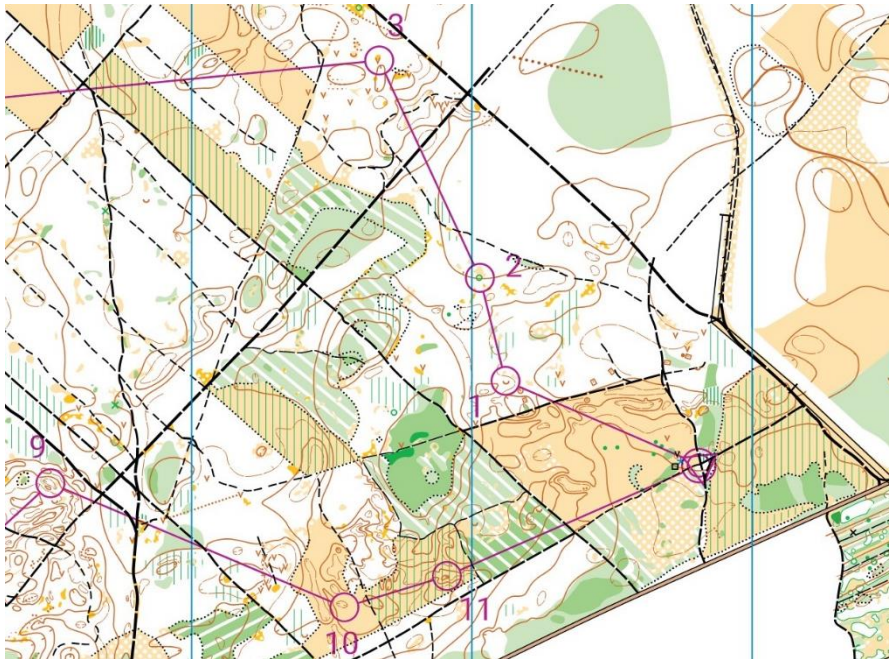


3 Яка з точок найвища на карті?

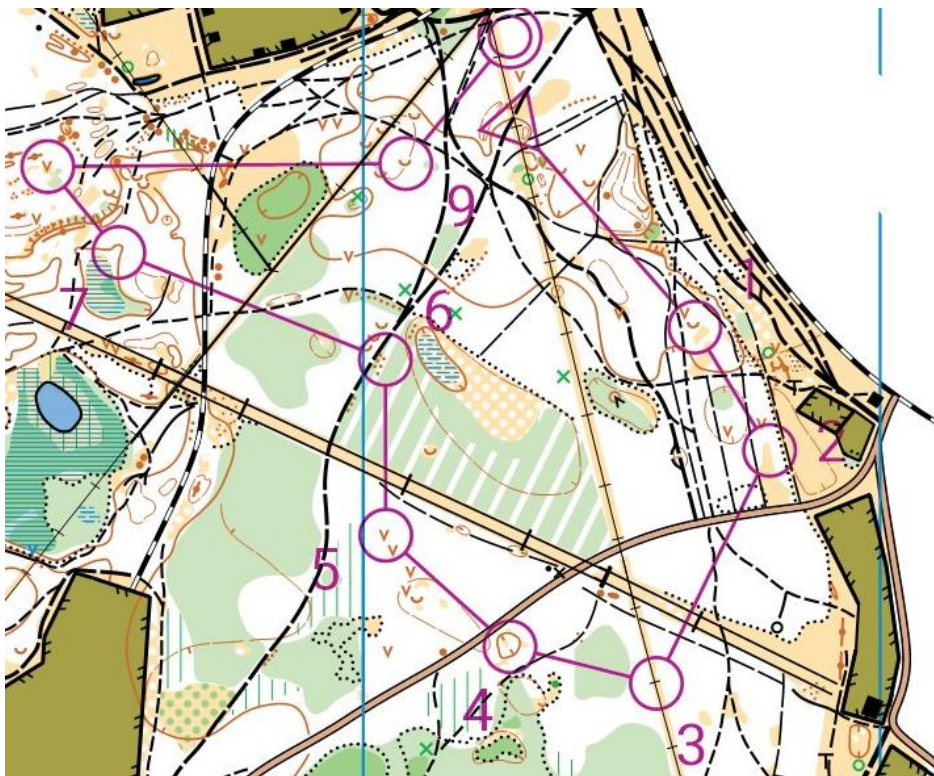


4 Якими сторонами світу буде можливий аварійний азимут в даних ситуаціях?

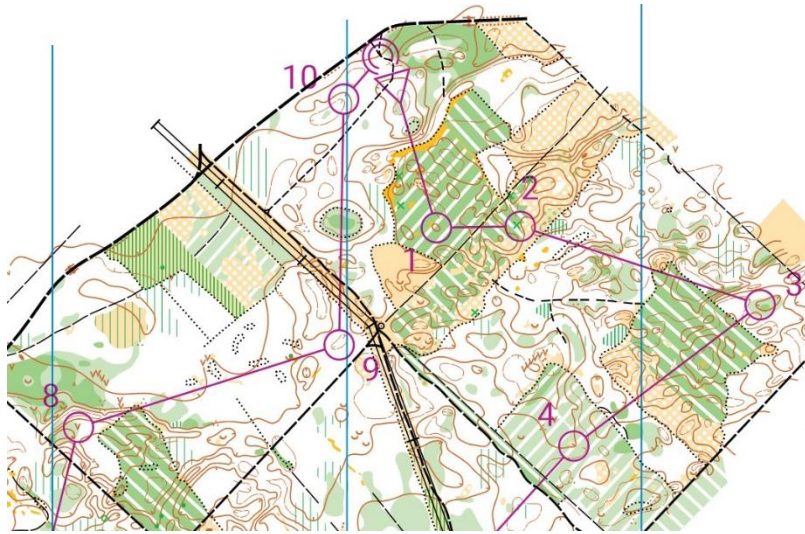
1.



2.

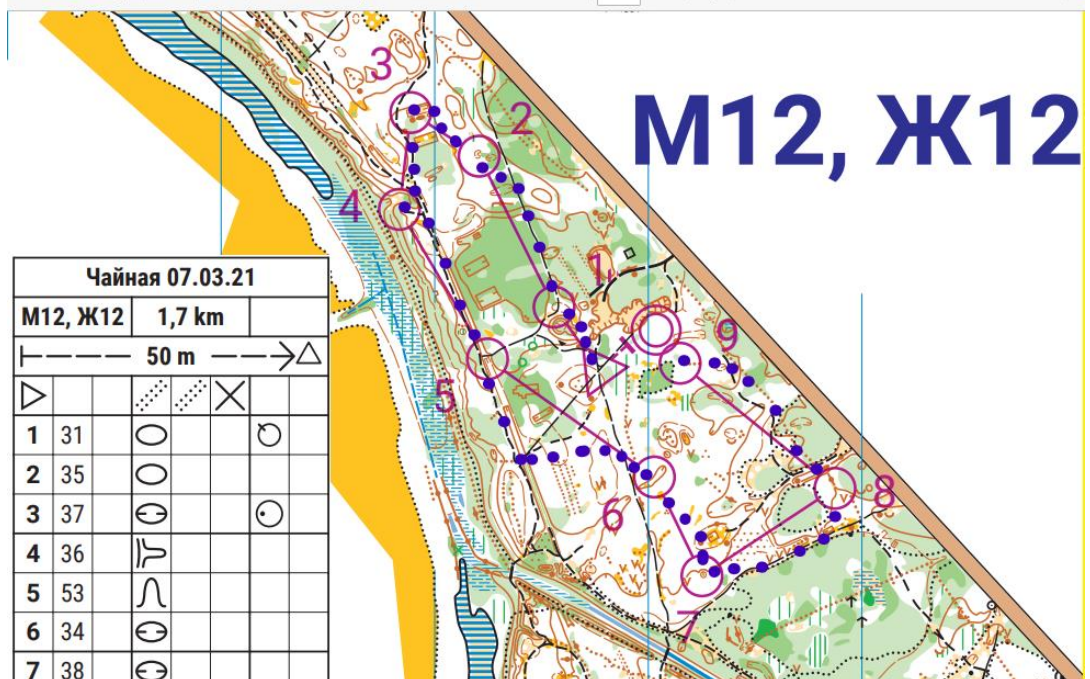


3.



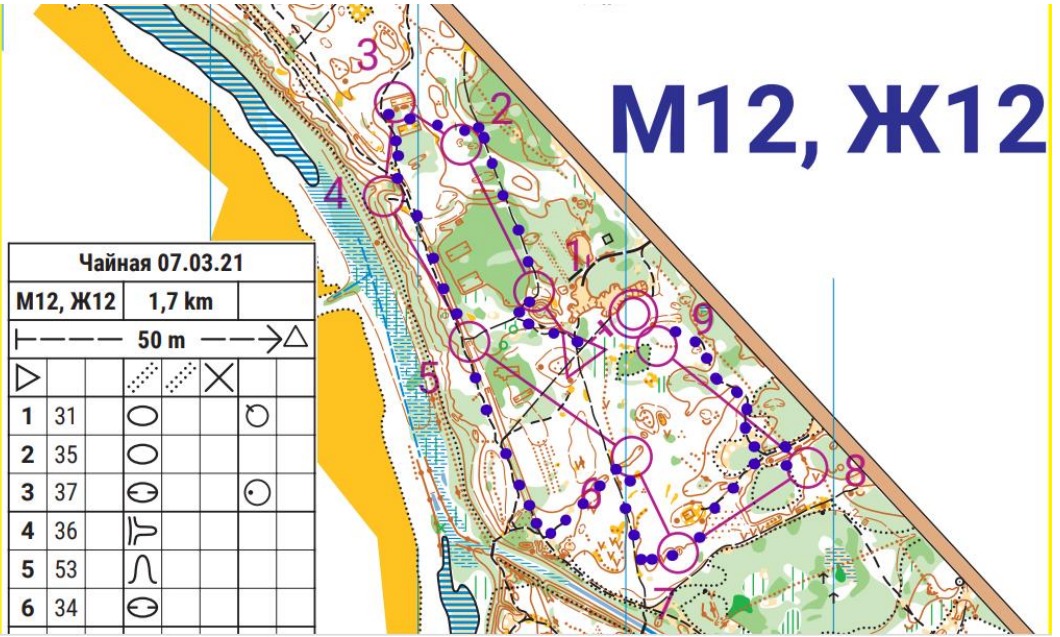
5 Яким найкращим варіантом руху проходження дистанції буде один з представлених маршрутів?

1.

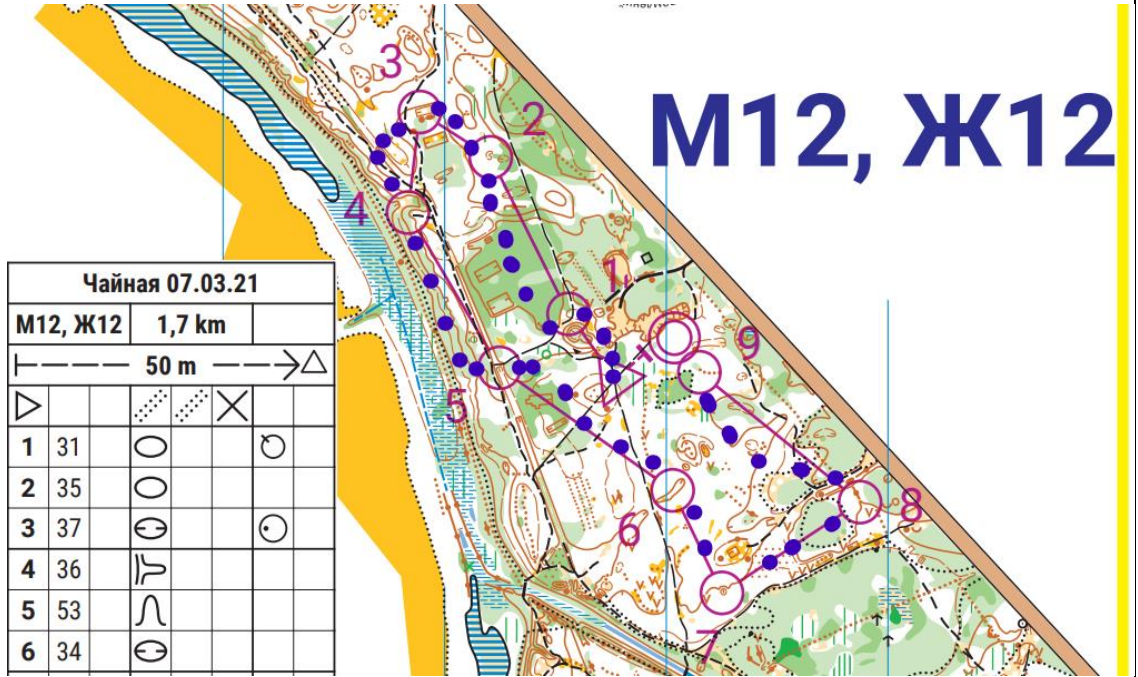


Чайная 07.03.21				
М12, Ж12	1,7 km			
----- 50 m ----->Δ				
Δ		▨	▧	×
1	31	○		○
2	35	○		
3	37	⊖		⊖
4	36	⊖		
5	53	⊖		
6	34	⊖		
7	38	⊖		

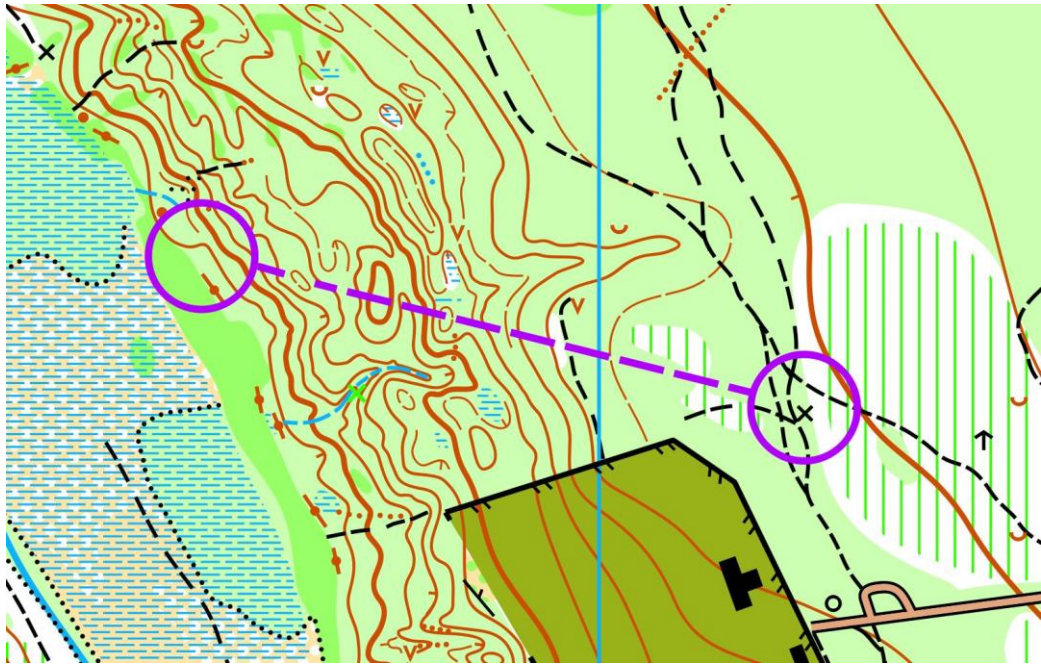
2.



3.



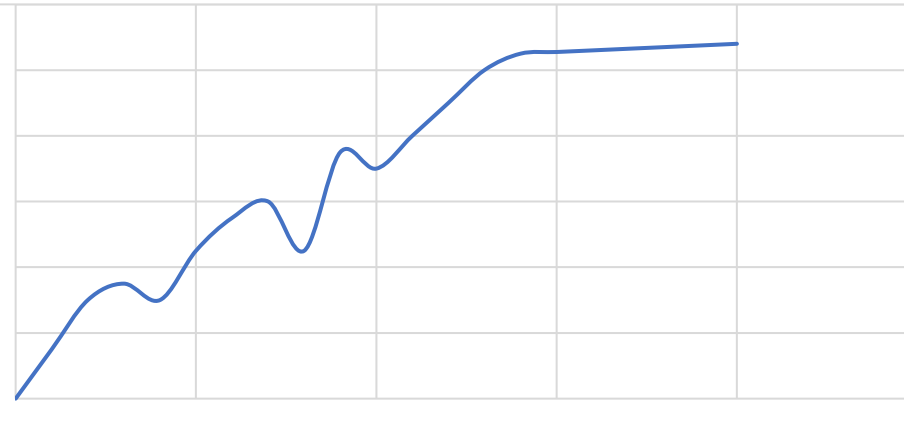
6 Вибрати вірну проекцію перегону:



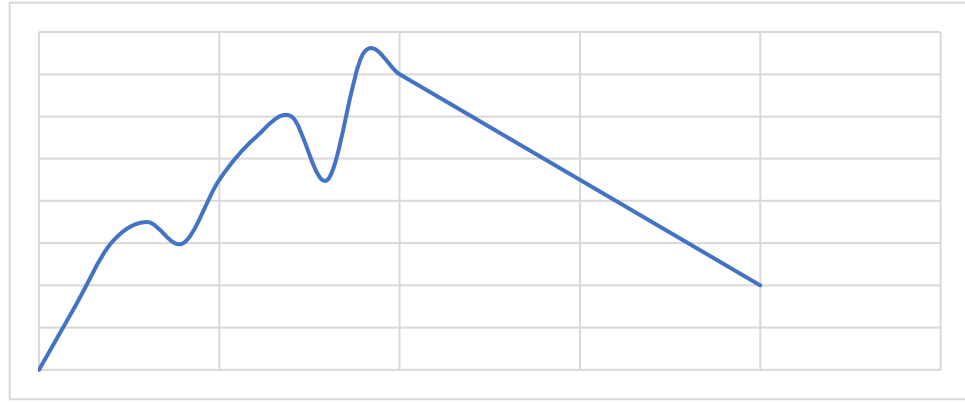
1.





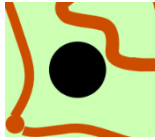



2.








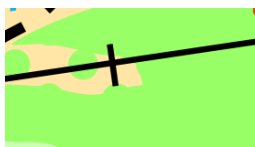



3.



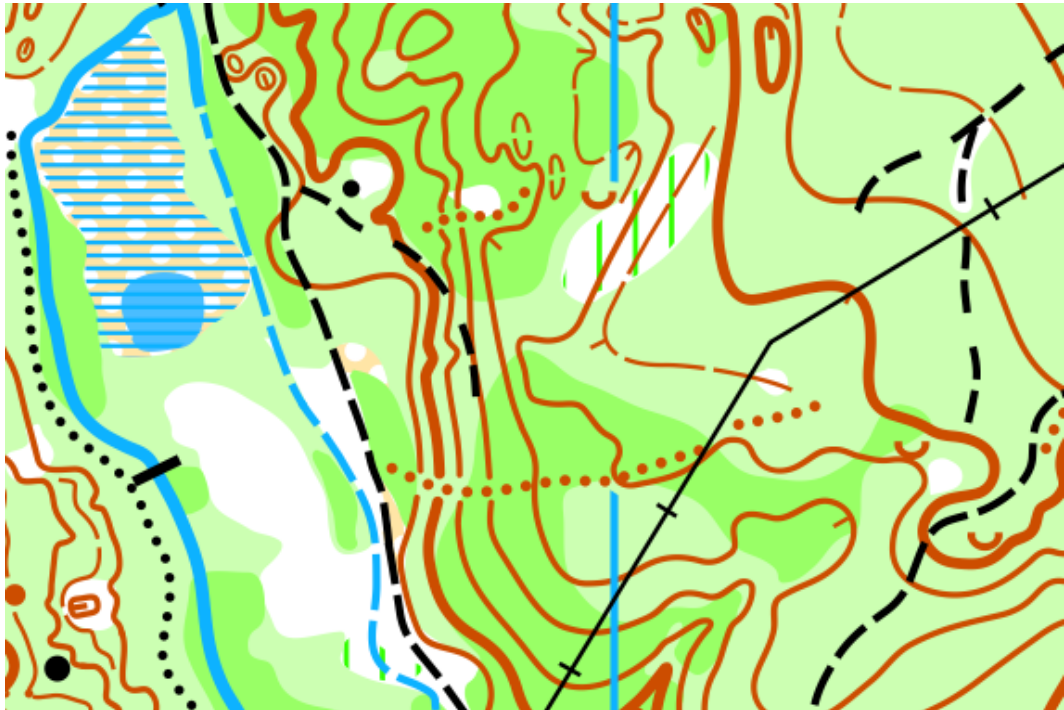
7 Знайдіть відповідні умовні знаки:

1. Мікронерівності	А 
2. Великий камінь	Б 
3. Яма	В 
4. Подовжений мікробугор	Г 
5. Пагорб	Д 
6. Особливий об'єкт рельєфу	Е 

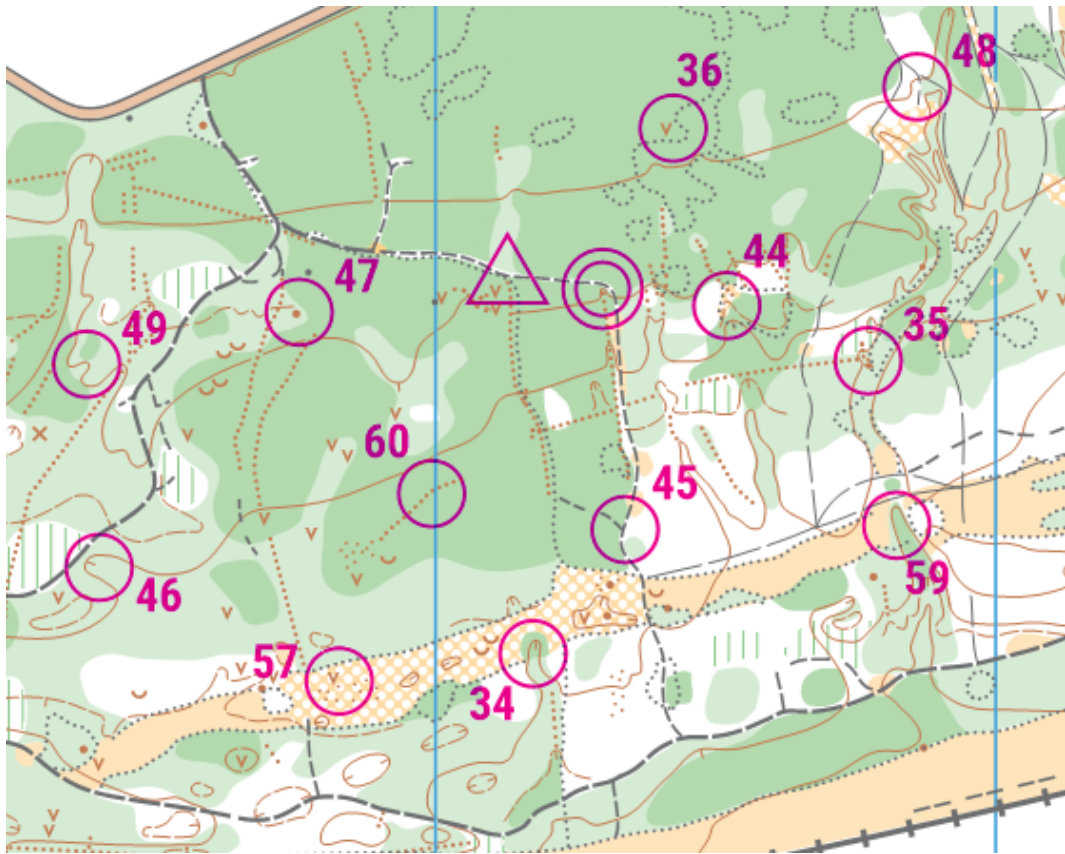
8 Вибрати зайве:

1	<p>А</p> 	<p>Б</p> 	<p>В</p> 
2	<p>А</p> 	<p>Б</p> 	<p>В</p> 
3	<p>А</p> 	<p>Б</p> 	<p>В</p> 

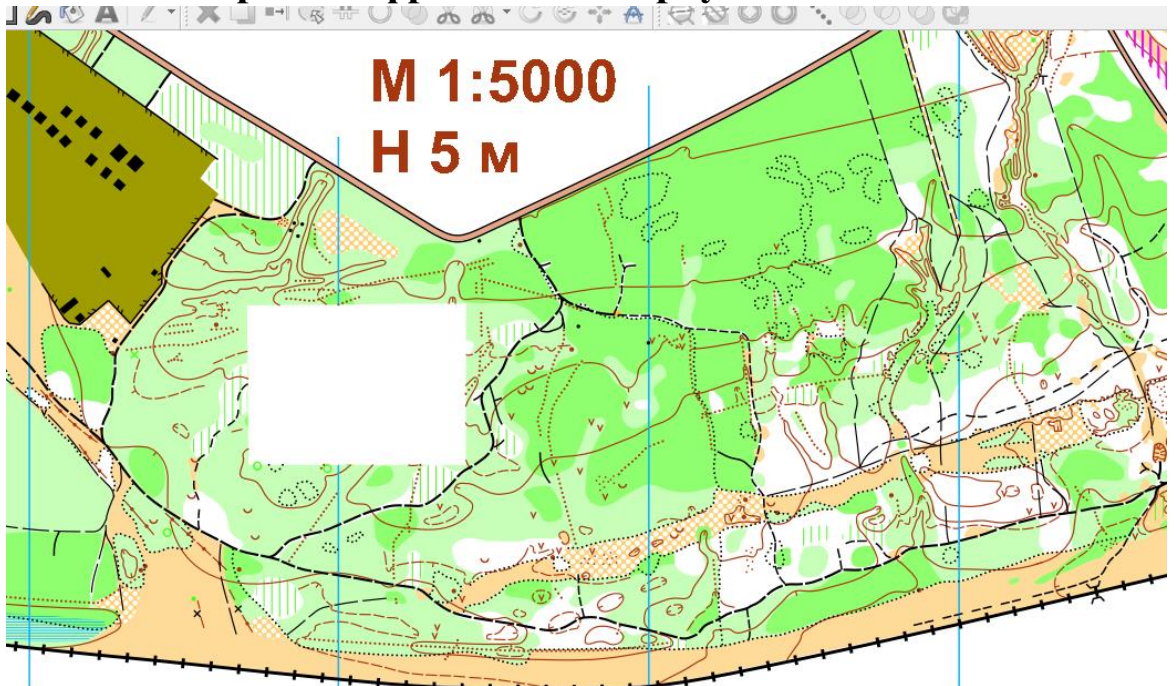
9 Знайдіть 3 помилки на карті та опишіть їх:



10 В дистанції з орієнтування за вибором виберіть 6 КП (найкращий варіант) та напишіть їх в порядку проходження:

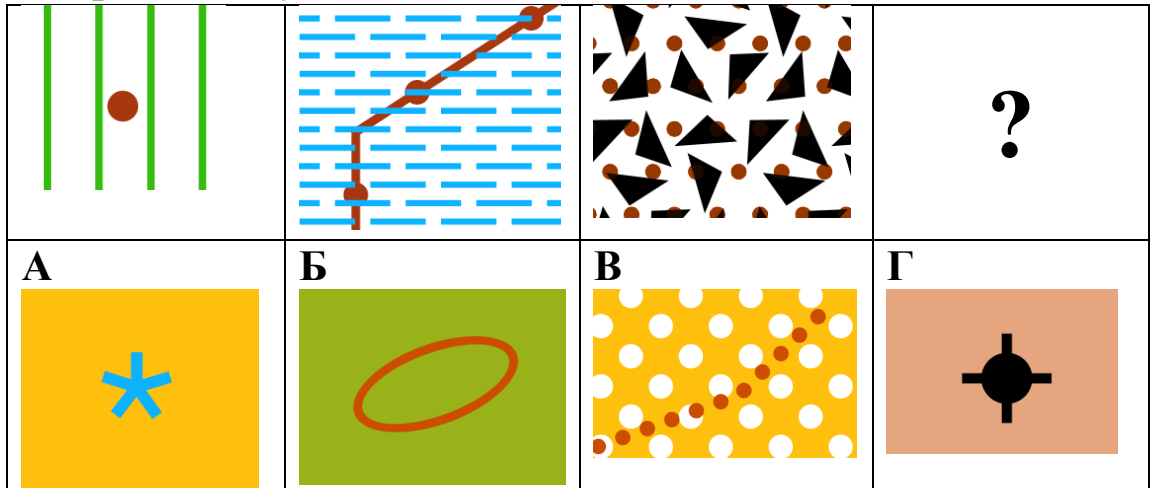


11 Вставте потрібний фрагмент в карту:




<p>А</p>	<p>Б</p>	<p>В</p>
-----------------	-----------------	-----------------

12 Вибрати наступний знак:



13 Знайдіть помилку в легенді (вказіть номер КП):




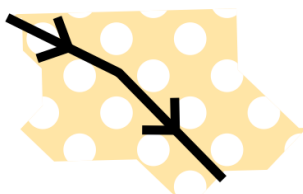



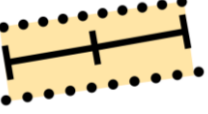



14 Прочитайте твердження та дайте свою відповідь (так або ні):

1. Червона стрілка компаса показує на південь;
2. Знаки рельєфу показані помаранчевим кольором;
3. Біг по стежці швидший, ніж по лісу.






15 Знайдіть відповідну комбінацію знаків:

1. Годівниця в зарослому лісі
2. Лінія електропередач на чіткій галявині
3. Нора на носіку
4. Група каменів у лощині

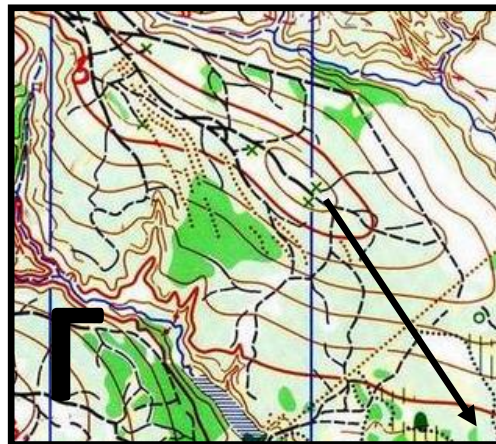
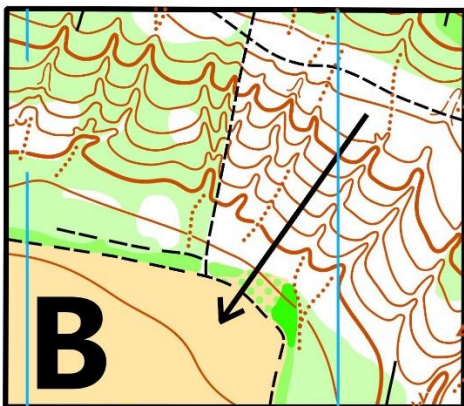
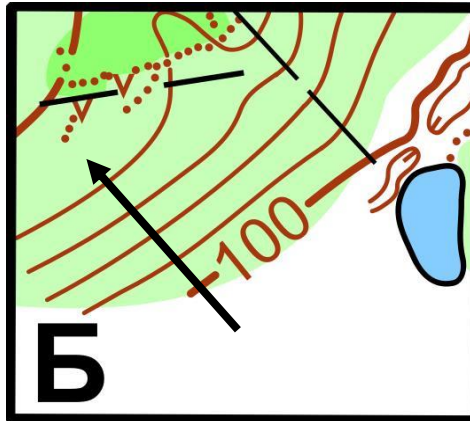
5. Квартальний стовпчик на пагорбі
6. Місце відпочинку в ямі
7. Трубопровід на напіввідкритому просторі
8. Вивернутий корінь в болоті
9. Складена лісниками купа дров на заболоченій місцевості

<p>А</p> 	<p>Б</p> 	<p>В</p> 
<p>Г</p> 	<p>Д</p> 	<p>Е</p> 
<p>Є</p> 	<p>Ж</p> 	<p>З</p> 

16 До якого виду відноситься умовний знак?:

<p>1. Рельєф</p>	<p>А</p> 
<p>2. Рослинність</p>	<p>Б</p> 
<p>3. Гідрографія</p>	<p>В</p> 
<p>4. Скелі та камені</p>	<p>Г</p> 
<p>5. Штучні об'єкти</p>	<p>Д</p> 

17. Вкажіть вірно чи невірно вказує стрілка напрямок схилу:




18. Якого виду спортивного орієнтування не буває:

- А) на лижах
- Б) бігом
- В) на велосипедах
- Г) на ковзанах
- Д) трейл-орієнтування

19. Які об'єкти небезпечні для бігу?:


А



Б



В



Г



Д

